ATIVIDADES – PARALISIA CEREBRAL – EDUCAÇÃO INFANTIL V

QUESTÃO 1.

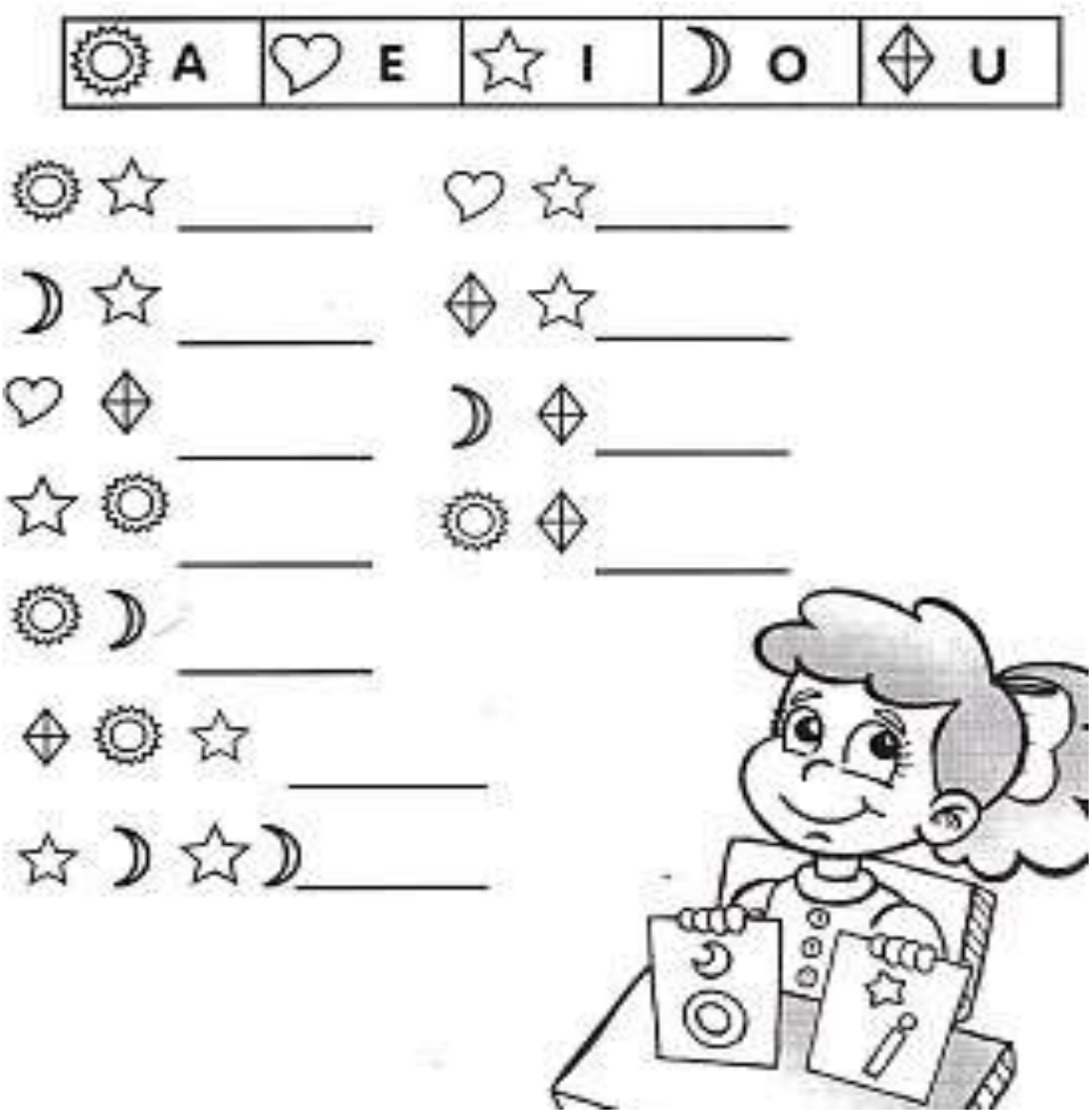

Com a ajuda da mamãe e/ou do papai escreva as letras de acordo com os símbolos.

http://atividadesescolaresonline.blogspot.com/

QUESTÃO 2.

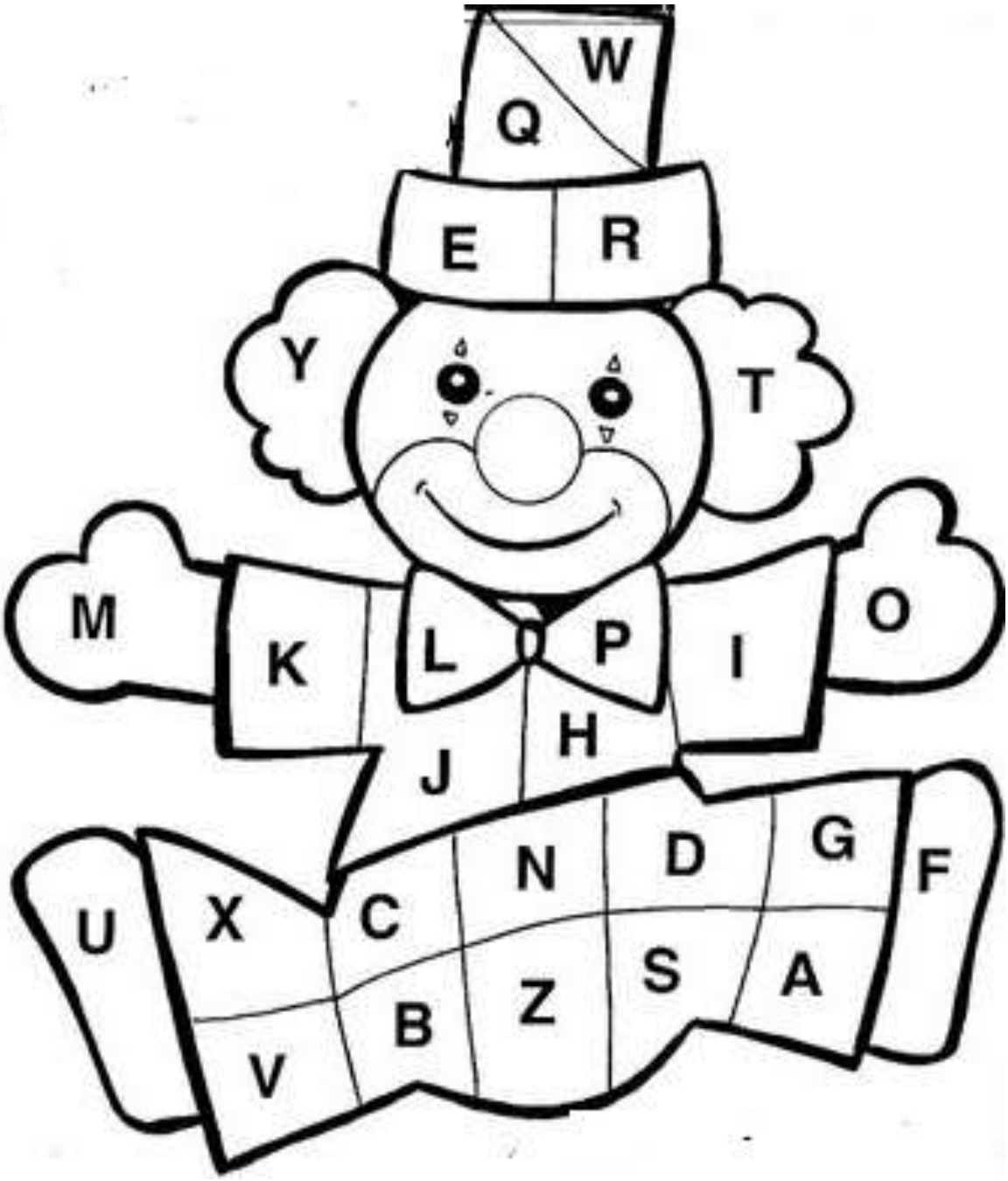

Vamos nos divertir como o nosso amigo PALHACINHO? Pinte as letras do deu nome..

QUESTÃO 3.

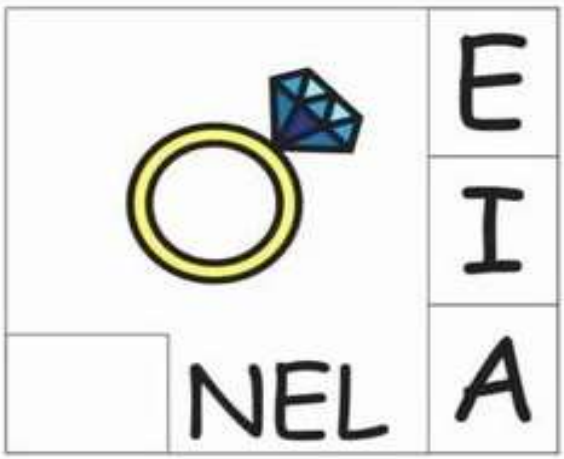

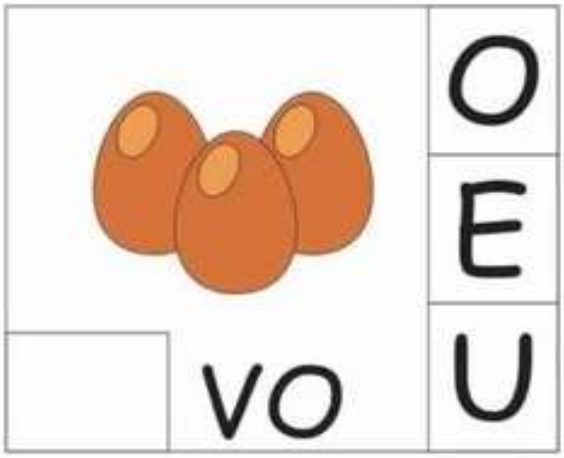

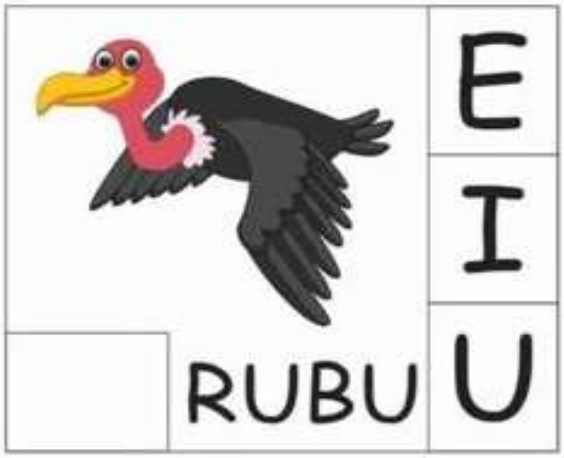

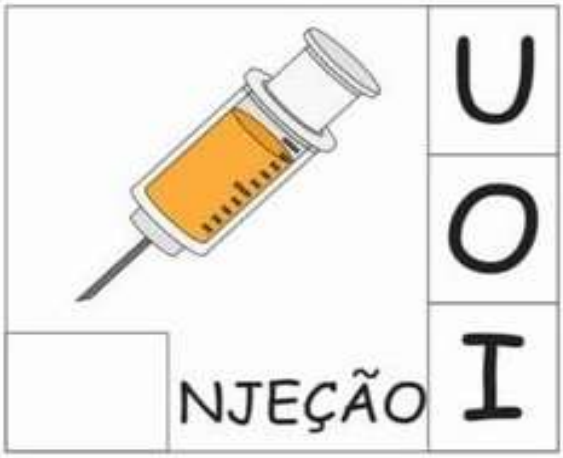

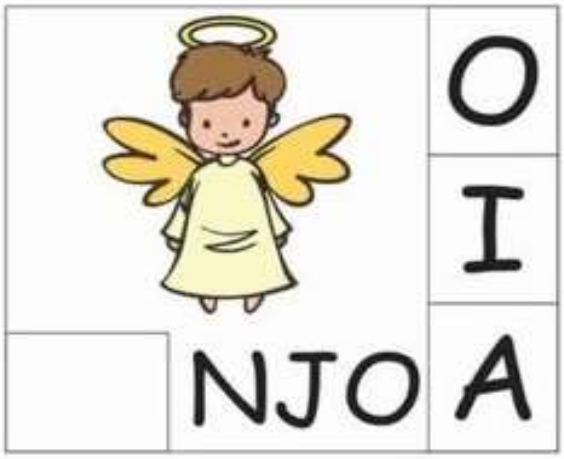

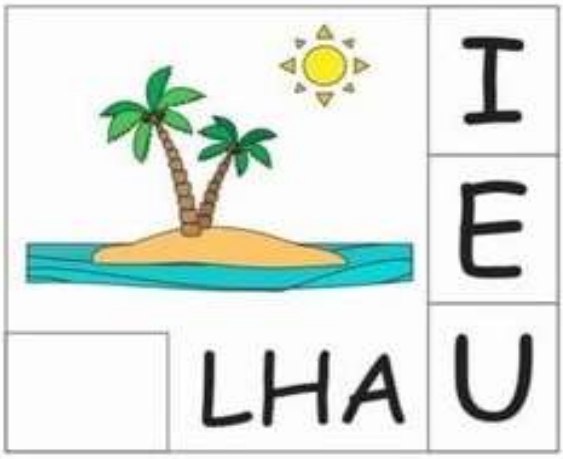

Pinte a letra inicial do nome da figura e complete a palavra.

https://br.pinterest.com/

QUESTÃO 4.

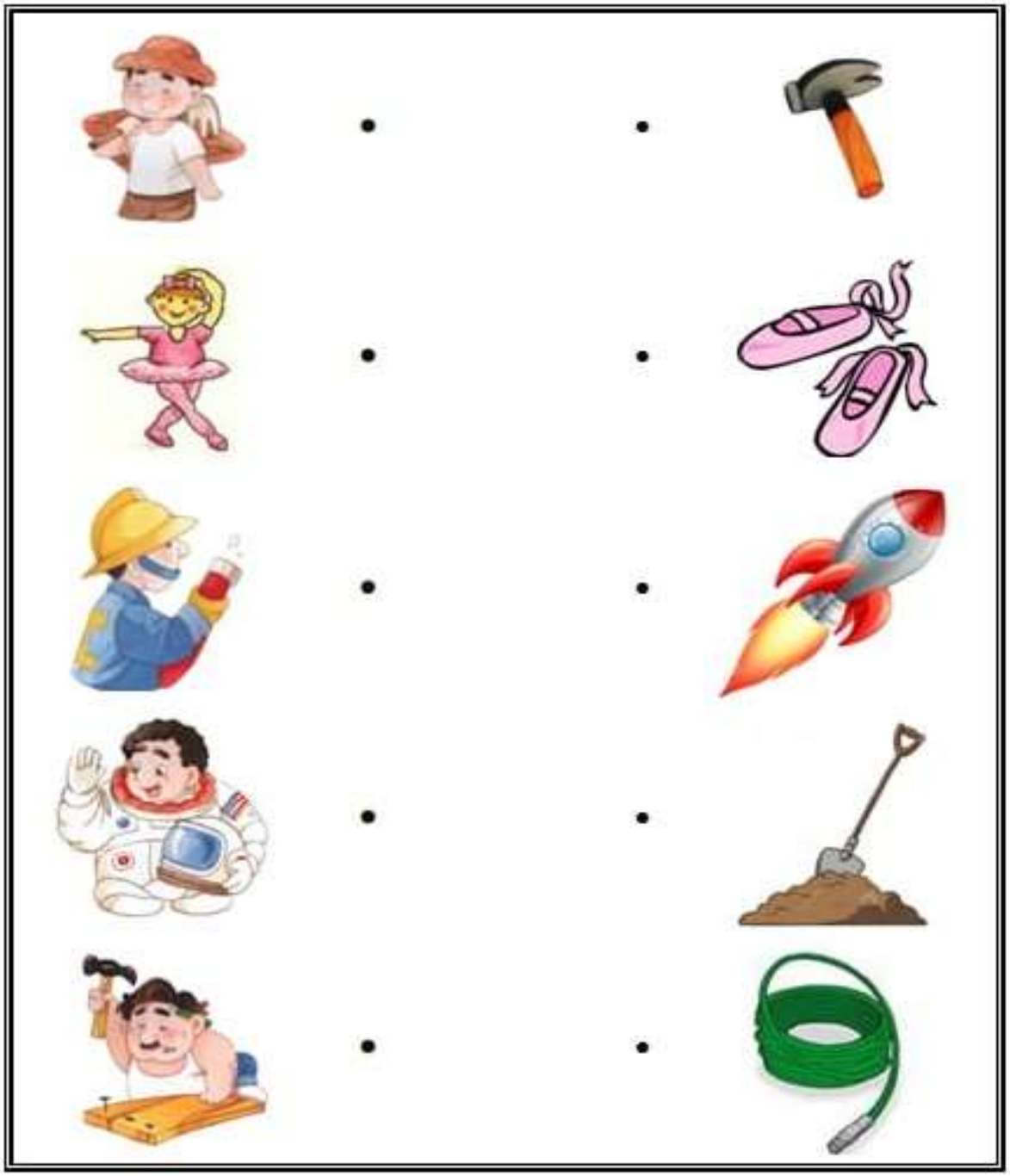

Faça a correspondência entre as profissões e o seu objeto de trabalho..

CADERNO DE ATIVIDADES 2

Turbine seu conhecimento

QUESTÃO 5.

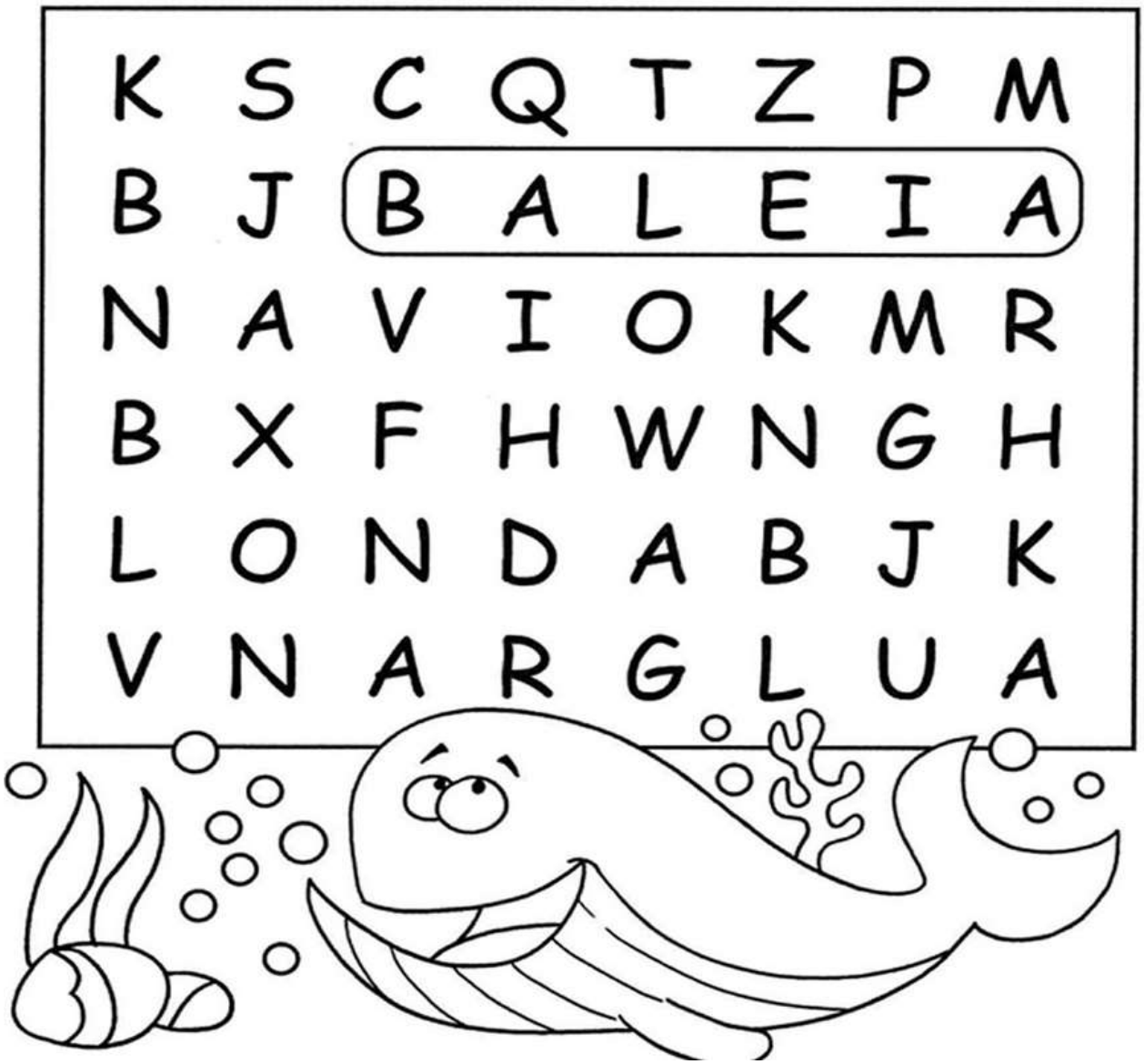

Vamos nos divertir com o CAÇA PALAVRA? Descubra e pinte as palavras escondidas.

LUA # ONDA # MAR # NAVIO # ~~BALEIA~~

https://escolaeducacao.com.br

QUESTÃO 6.

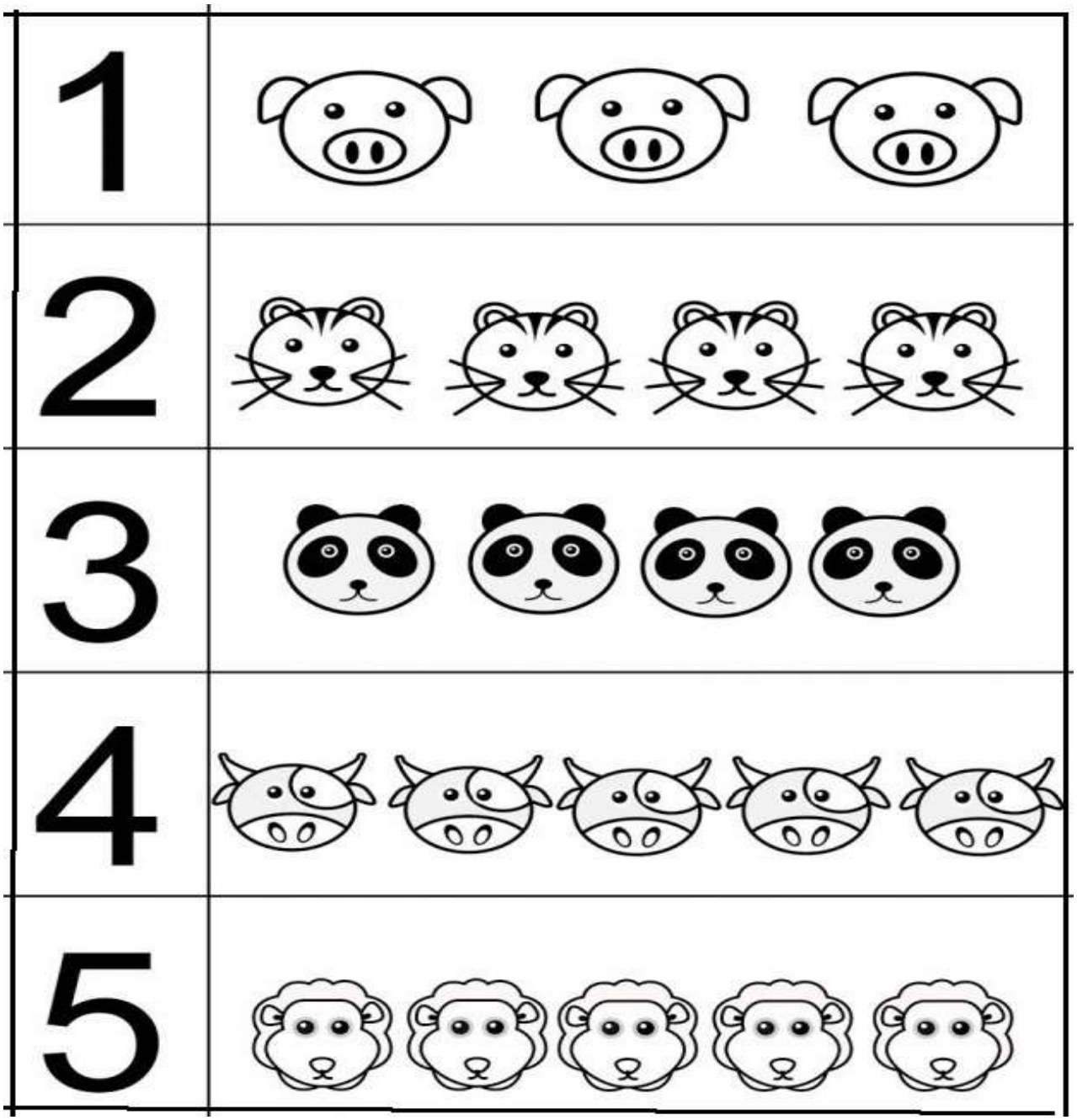

Circule os elementos de acordo com os números indicados .

QUESTÃO 7.

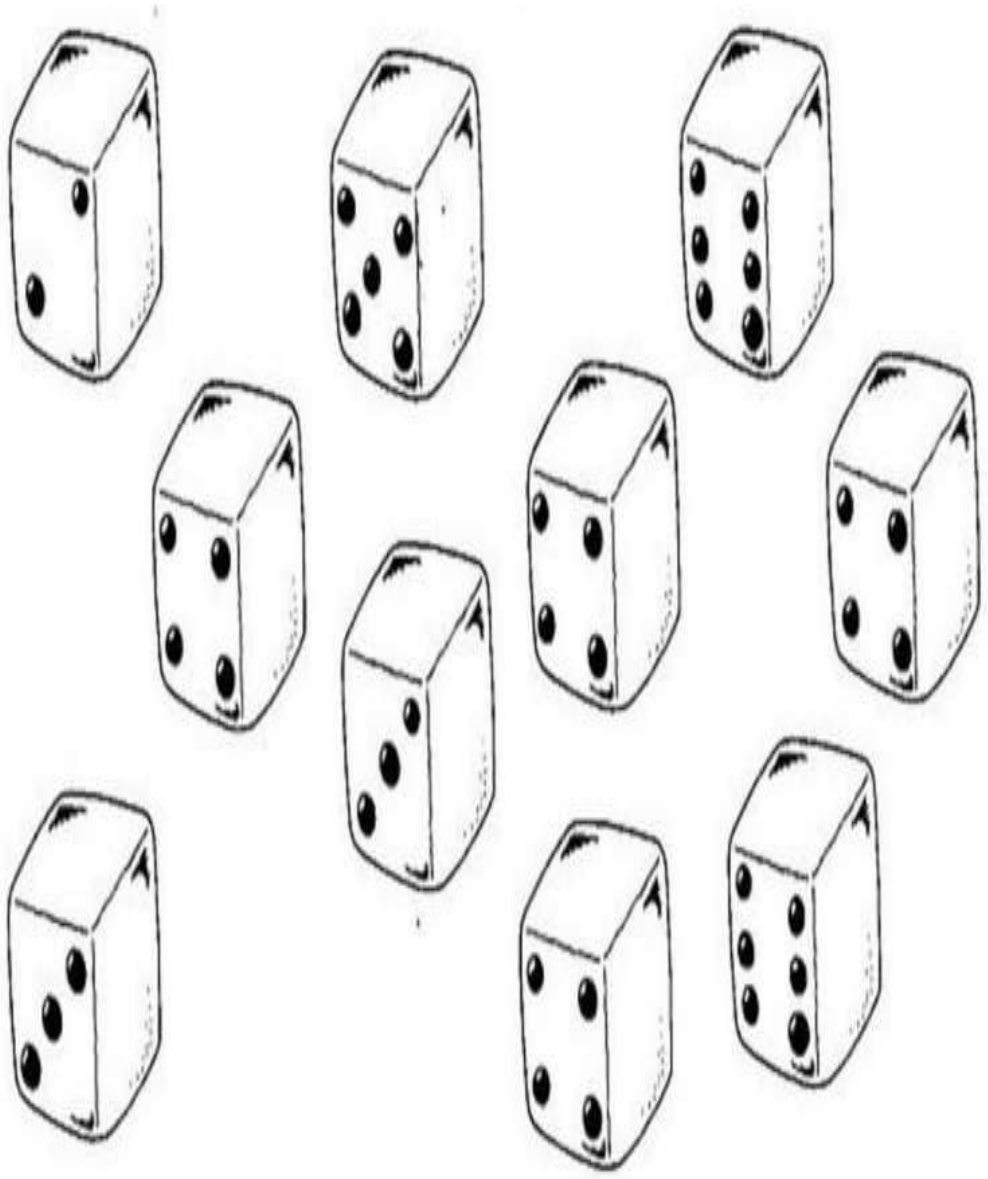

Pinte da mesma cor os dados que apresentam a quantidade de pontinhos iguais.

QUESTÃO 8

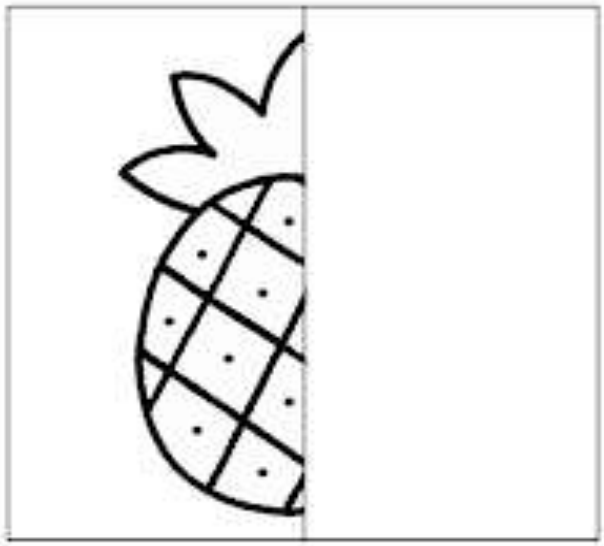

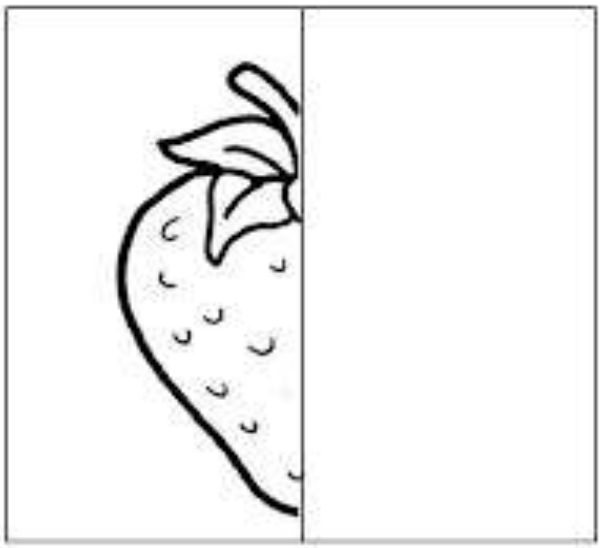

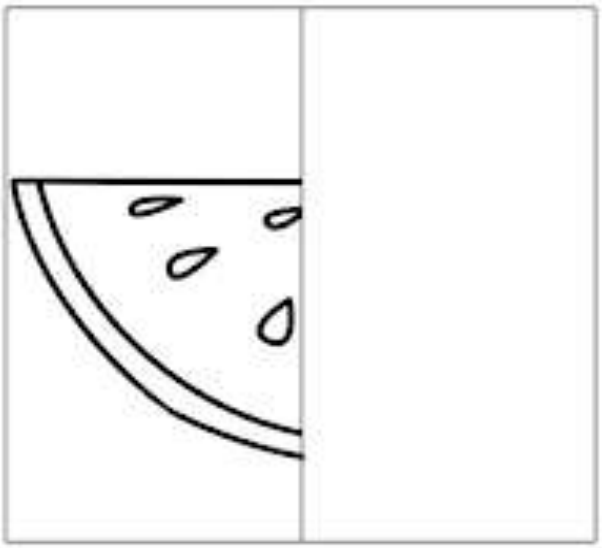

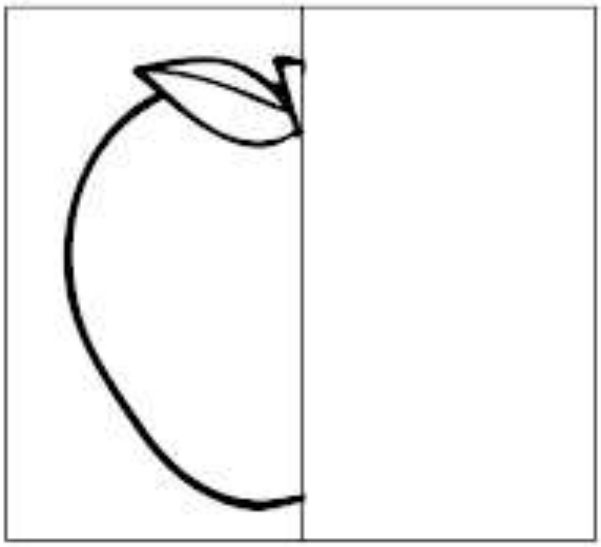

Complete a metade dos desenhos

VOCÊ SABIA? A **SIMETRIA** pode ser definida como tudo aquilo que pode ser dividido. Sendo que ambas as partes devem coincidir perfeitamente quando sobrepostas.

http://www.aartedeensinareaprender.com

QUESTÃO 9.

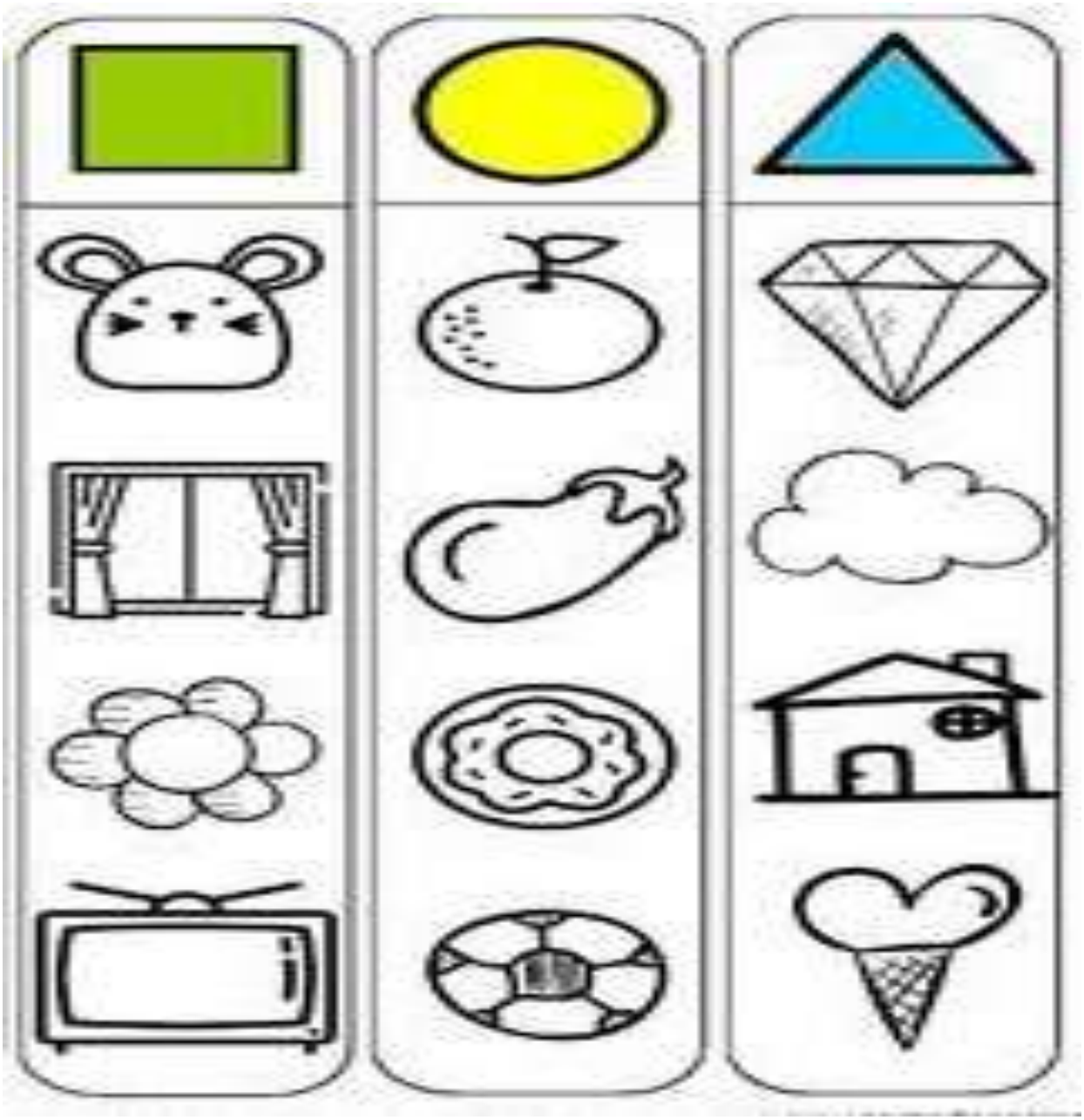

Pinte as figuras de acordo com as formas e as cores indicadas..

QUESTÃO 10.

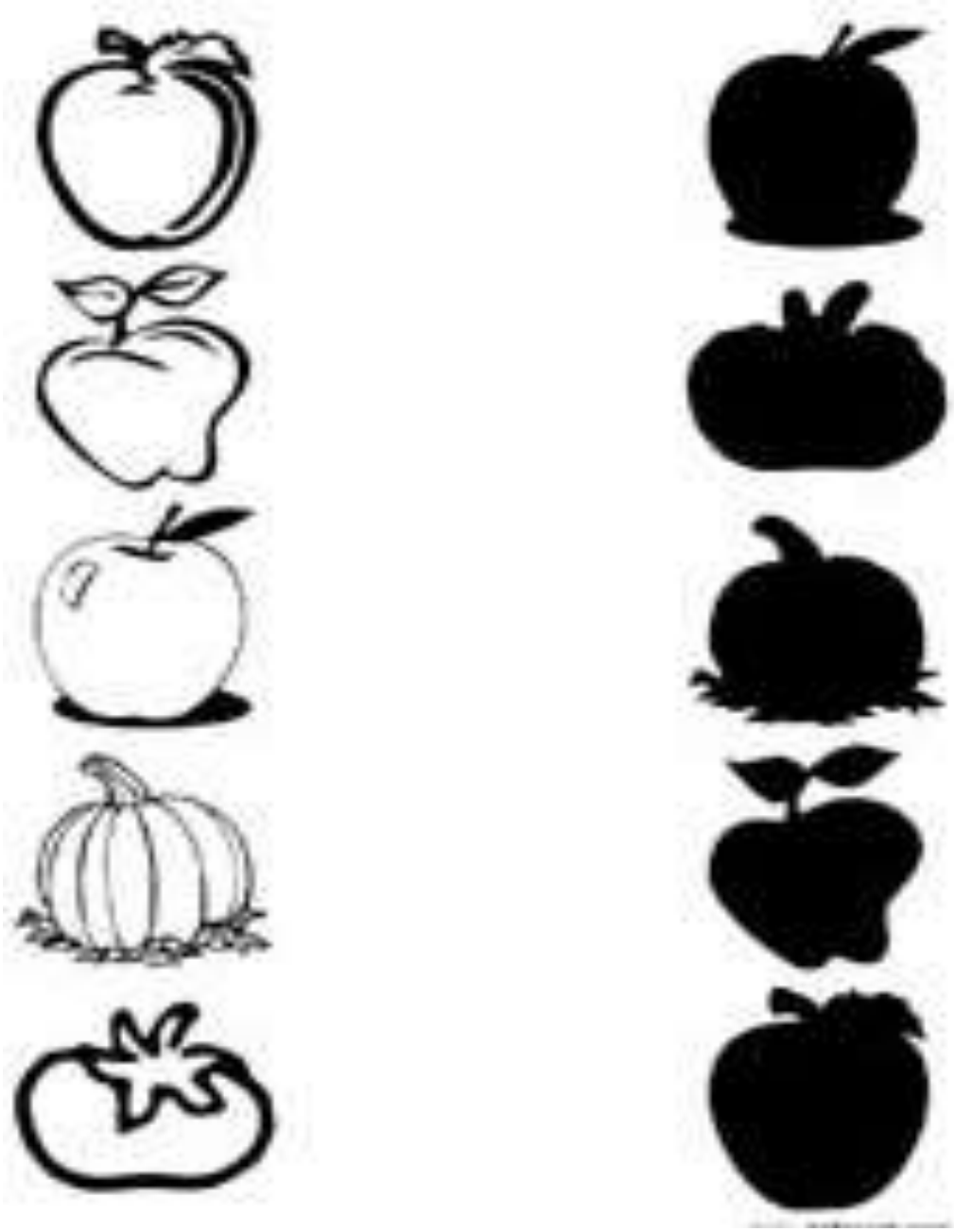

. Identifique as sombras das figuras e faça a correspondência.