CADERNO DE ATIVIDADES 2

Turbine seu conhecimento

ATIVIDADES ANOS INICIAIS - TEA

QUESTÃO 1.

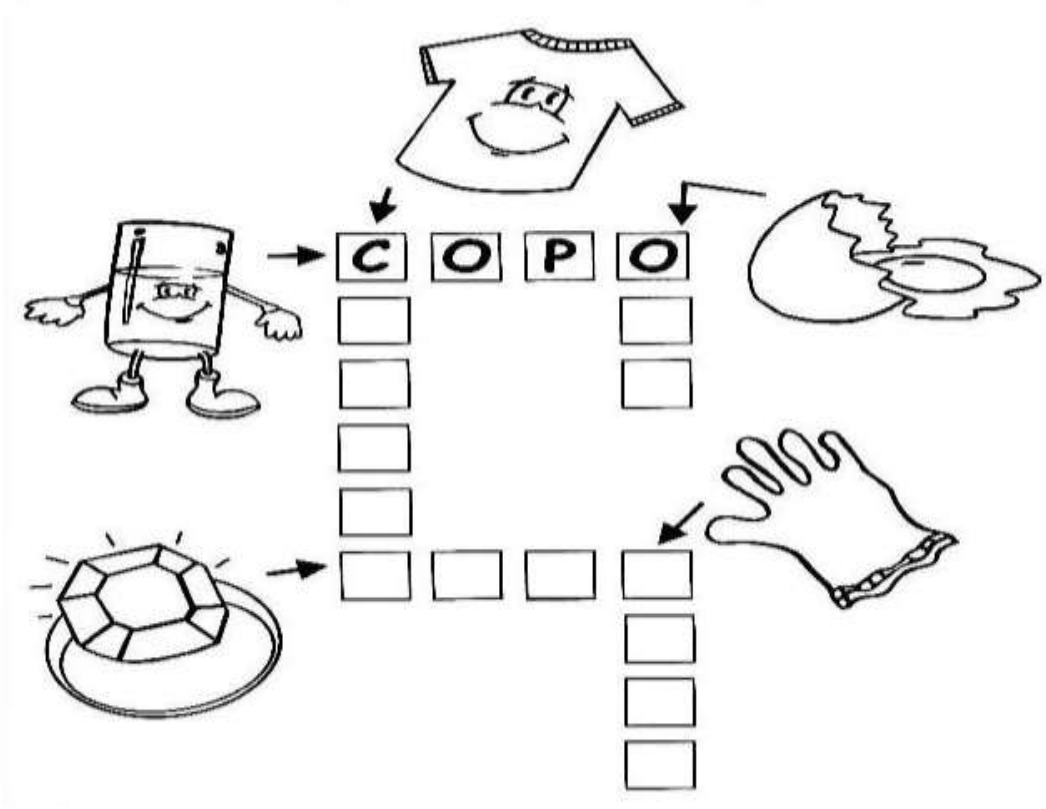

Coloque o nome dos desenhos nas cruzadinhas.

QUESTÃO 2.

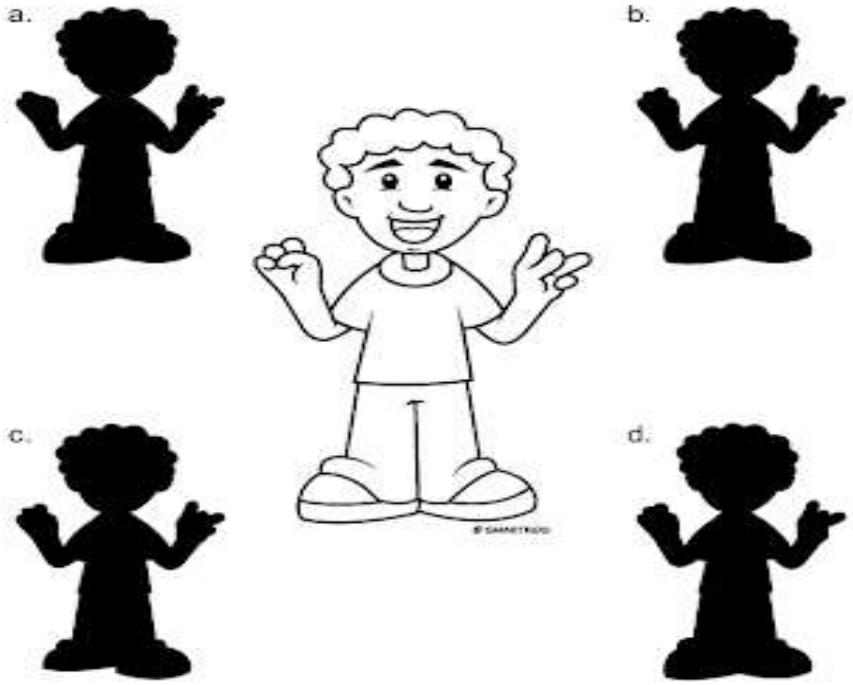

Marque a sombra que pertence ao desenho.

https://blog.psiqueasy.com.br/2019/02/04/pareamento-e-justaposicao-baixar-imprimir

CADERNO DE ATIVIDADES 2

Turbine seu conhecimento

QUESTÃO 3.

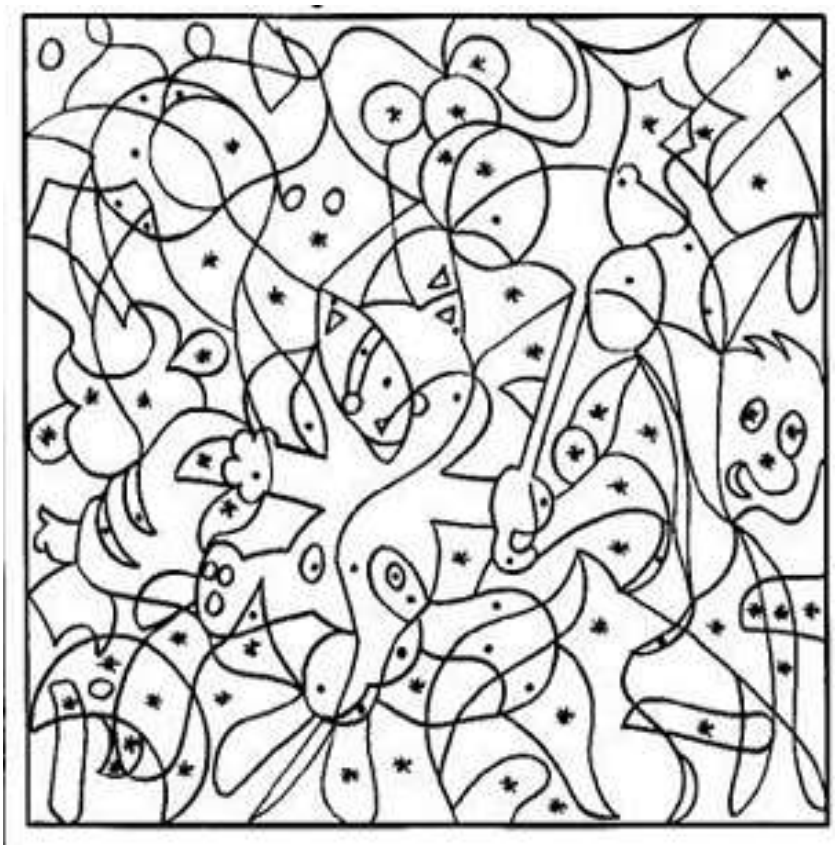

Pinte os espaços pontilhados e forme uma figura.

https://www.google.com.br/search?q=pinte+os+espa%C3%A7os+pontilhados+e+forme

QUESTÃO 4. Ache as palavras no caça-palavras.

Z	S	P	A	T	O	K	U	O	I	P	E
X	M	I	L	H	O	X	Q	F	U	B	Á
P	R	S	X	I	R	I	B	O	L	O	R
G	A	T	O	C	A	M	I	G	O	S	R
H	O	Z	Q	G	A	L	I	N	H	A	W
K	R	U	I	V	A	K	K	Z	S	Q	Z
C	A	C	H	O	R	R	O	M	B	Z	X

FUBA – PATO – MILHO – CACHORRO – GATO – GALINHA – BOLO – RUIVA – AMIGOS

https://www.google.com.br/search?q=ca%C3%A7a+palavras+poucas+palavras+sapo&tbm=isch

QUESTÃO 5

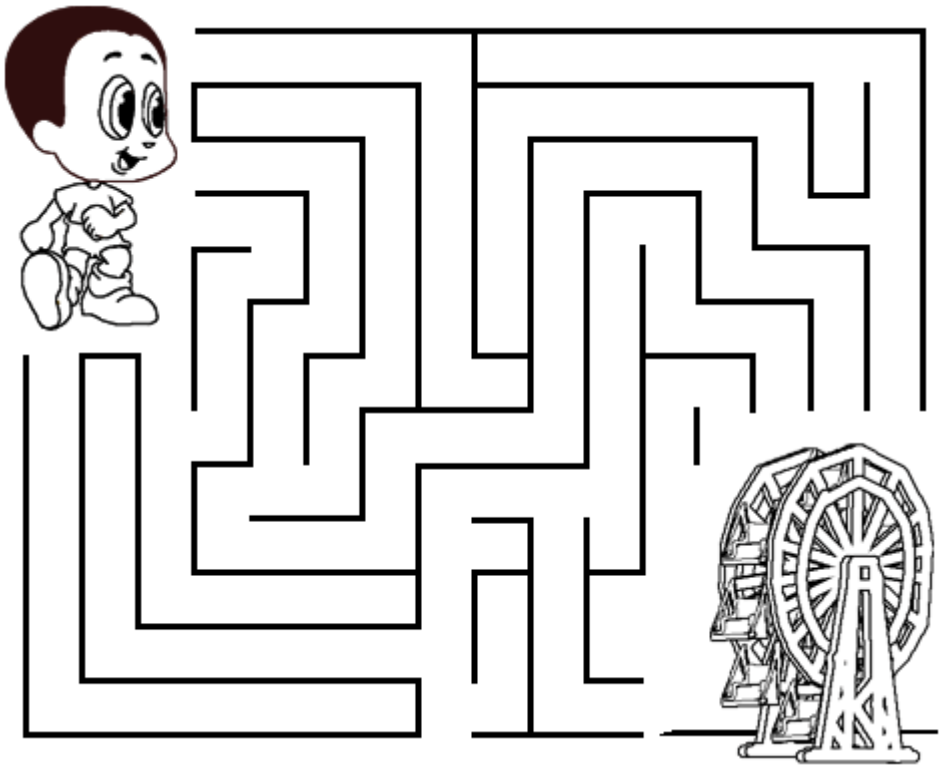

Leve o Pedro até a roda gigante.

https://br.images.search.yahoo.com/search/images

QUESTÃO 6.

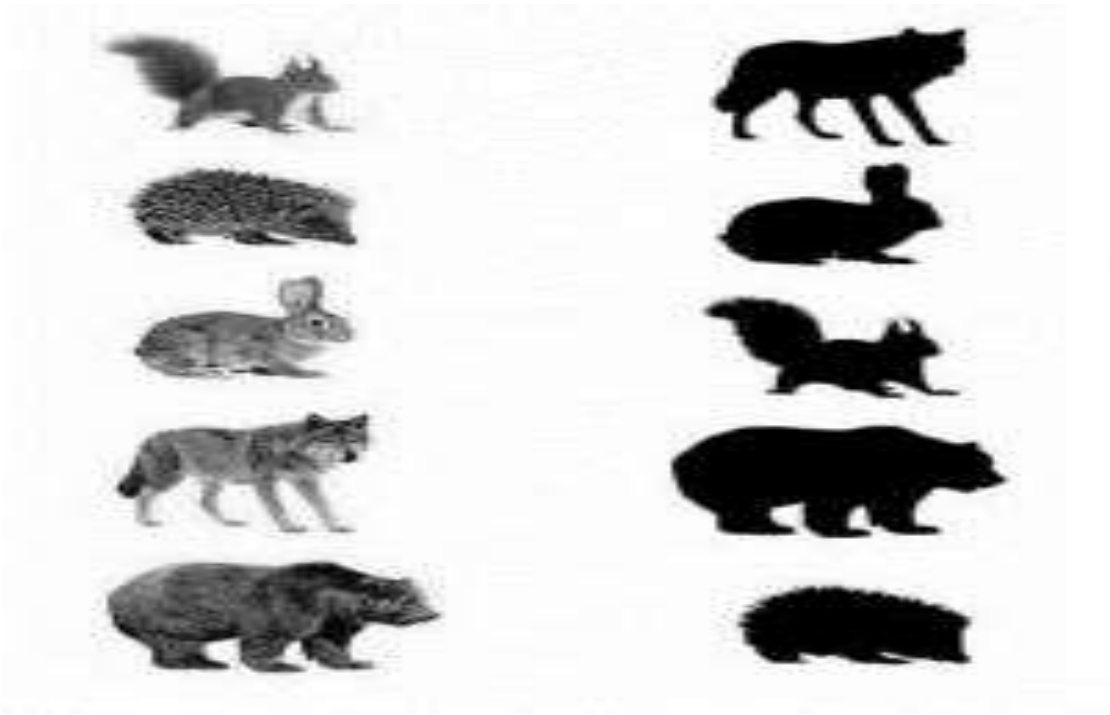

Ligue cada animal a sua sombra

https://blog.psiqueasy.com.br/2019/02/04/pareamento-e-justaposicao-baixar-imprimir

QUESTÃO 7.

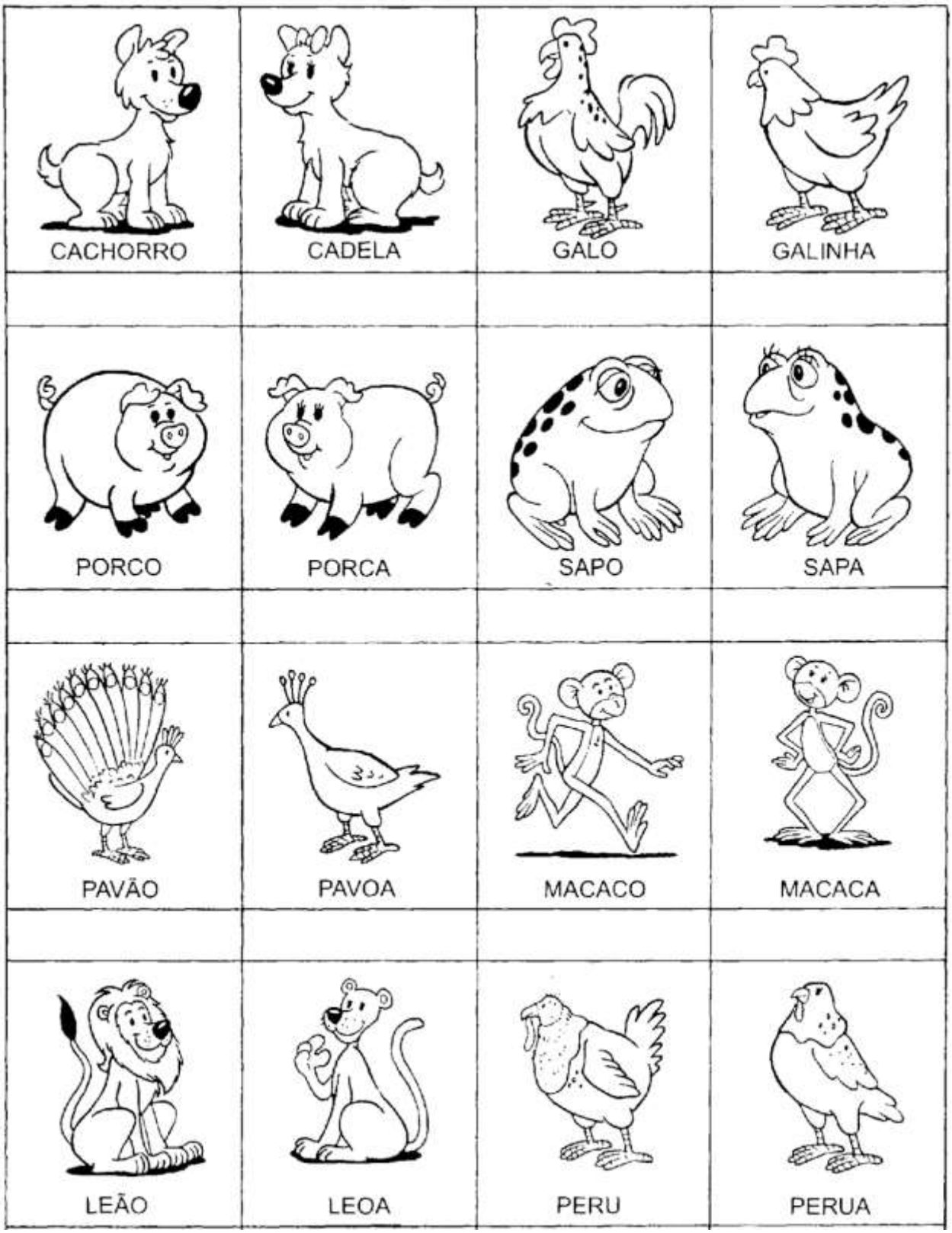

Pinte os pares dos animais. Cole em uma cartolina ou papel grosso, depois recorte e divirta-se com o jogo da memória.

https://www.google.com.br/search?q=jogo+da+memoria+para+imprimir&tbm=isch&hl=pt-BR&chip

QUESTÃO 8

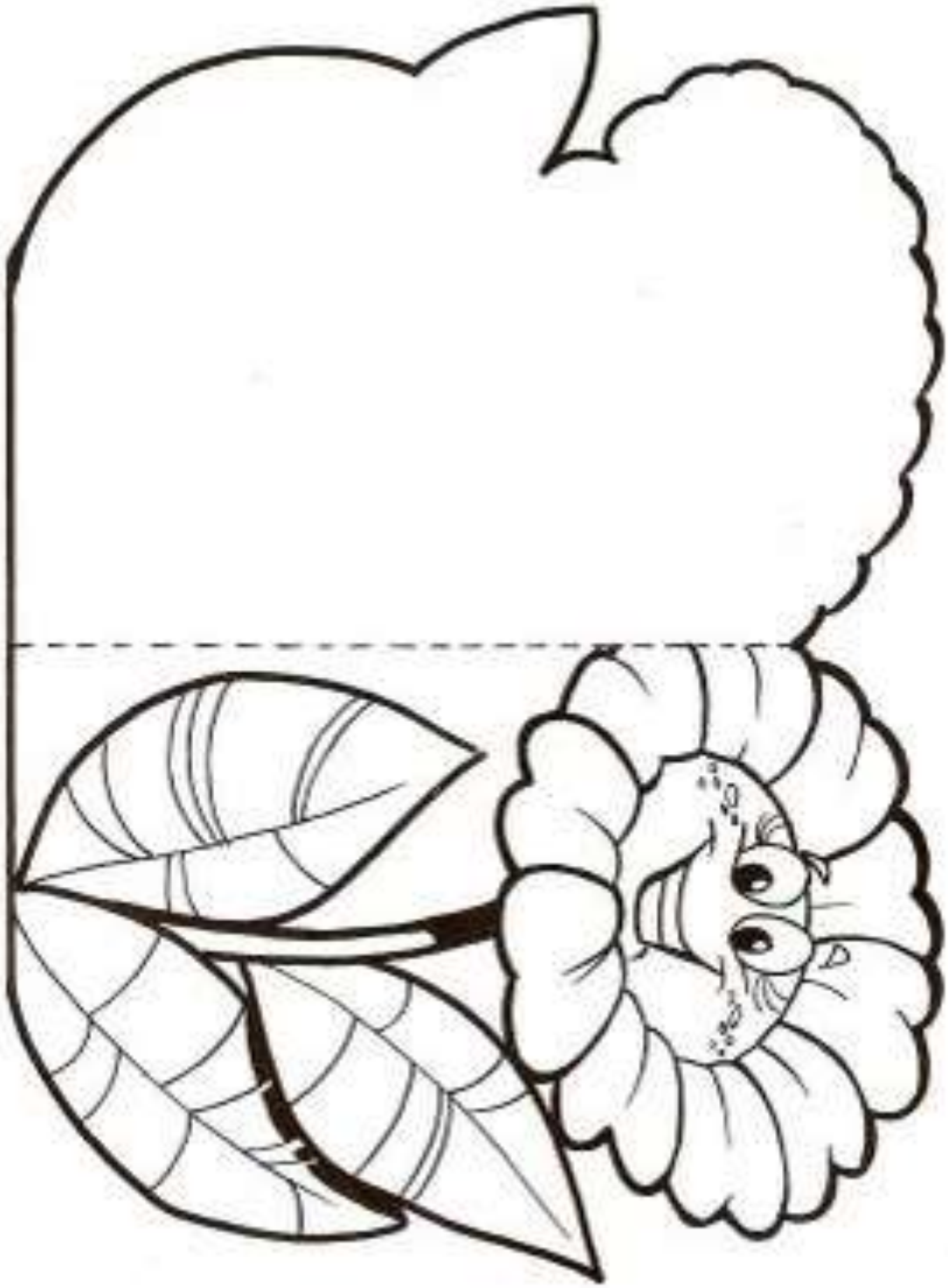

Escreva uma mensagem ou faça um desenho na parte em branco. Pinte, recorte o cartão e entregue para mamãe. Se preferir cole atrás da cartolina.

https://www.google.com.br/search?q=cart%C3%A3o+dia+das+m%C3%A3es+para+pintar

QUESTÃO 9.

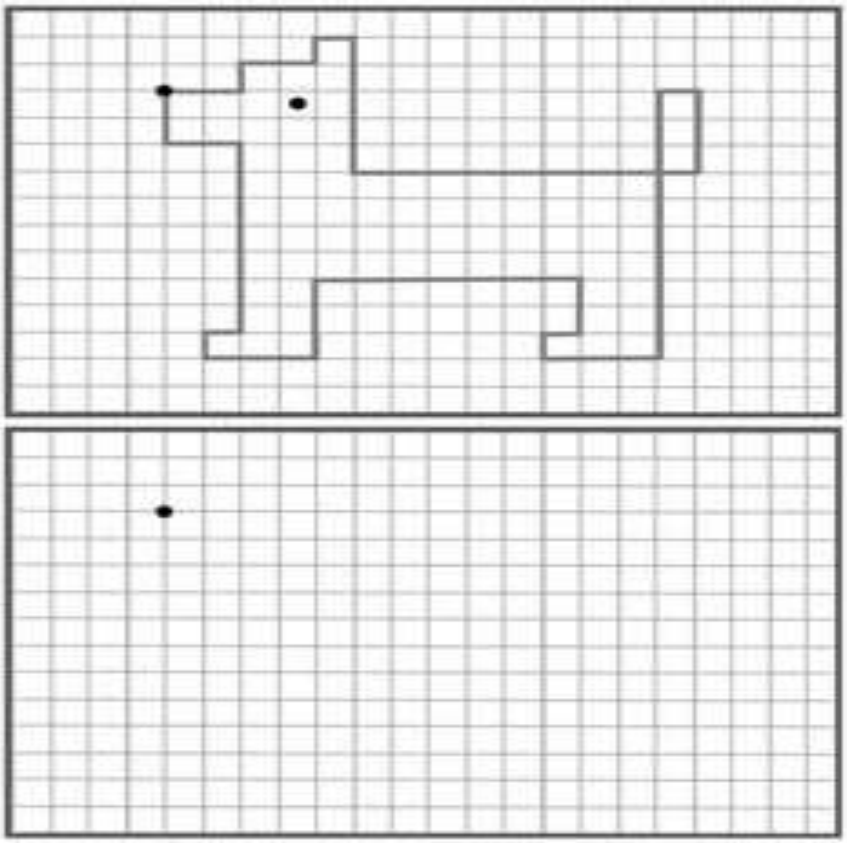

Desenhe um cachorro igual, com a ajuda do quadriculado.

https://br.pinterest.com/elianedavid927/malha-quadriculada/

QUESTÃO 10.

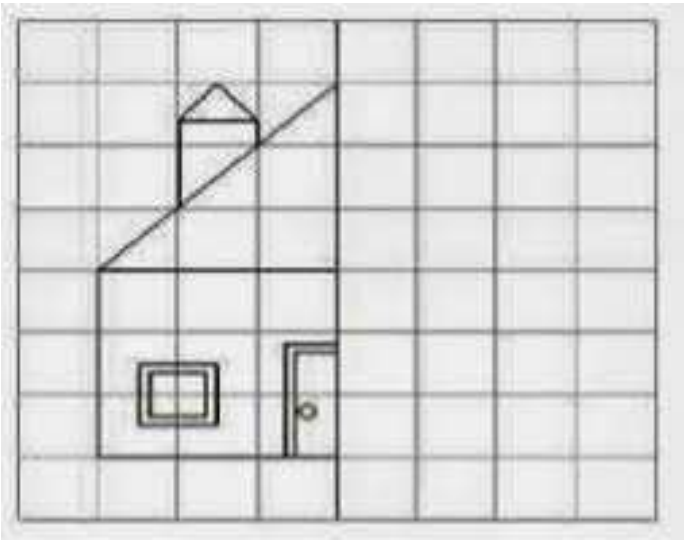

Complete a casa de forma que os dois lados dela tenham o mesmo tamanho.

https://www.google.com/search?q=complete+os+desenhos+simetricos

QUESTÃO 11.

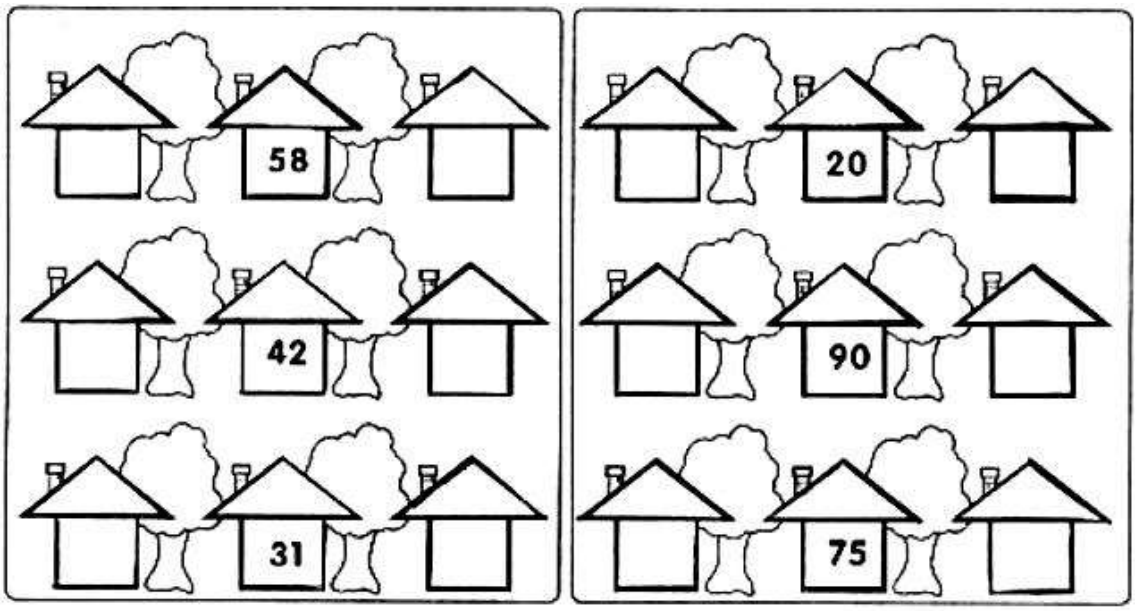

Escreva os números vizinhos.

https://docplayer.com.br/131213046-Conversando-com-os-colegas-1

QUESTÃO 12.

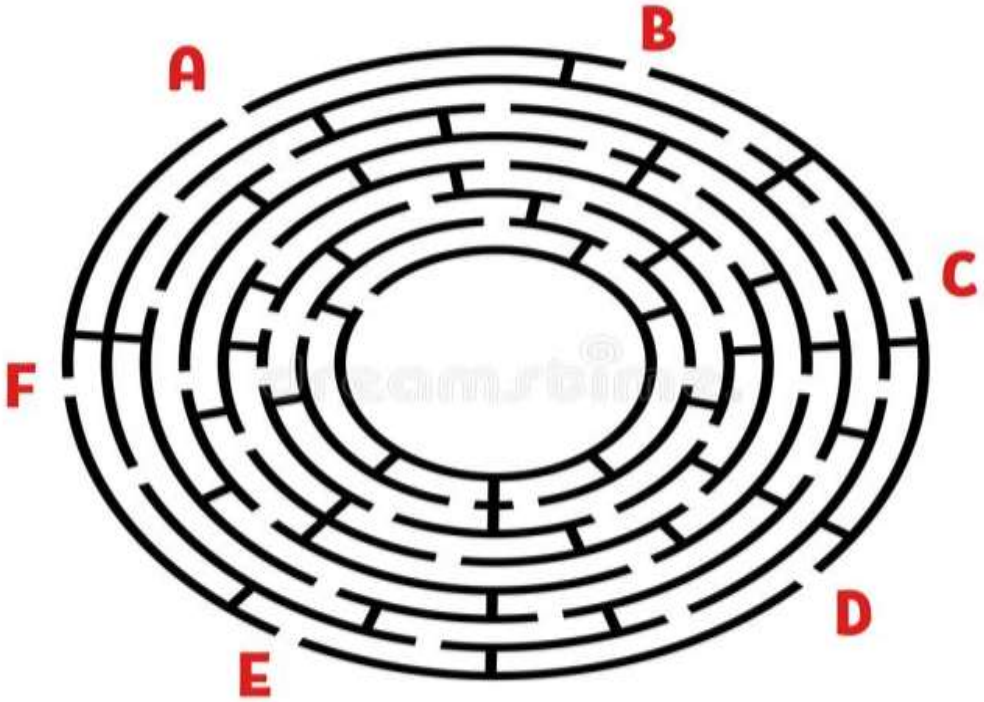

Em qual letra está o caminho livre para chegar ao centro do círculo?

https://pt.dreamstime.com/labirinto-redondo

QUESTÃO 13.

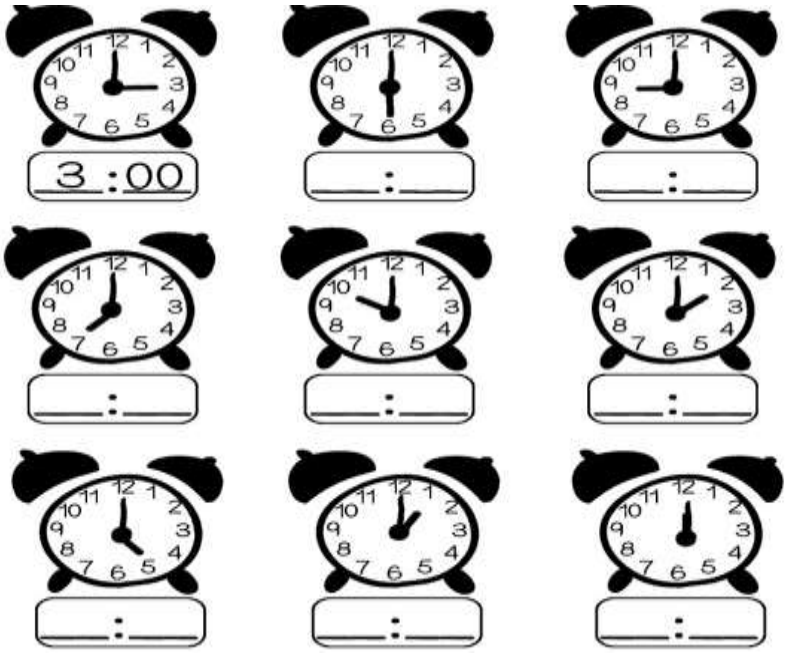

Escreva as horas de cada relógio como no modelo

https://www.google.com/search?q=Que+horas+s%C3%A3o+para+imprimir

QUESTÃO 14.

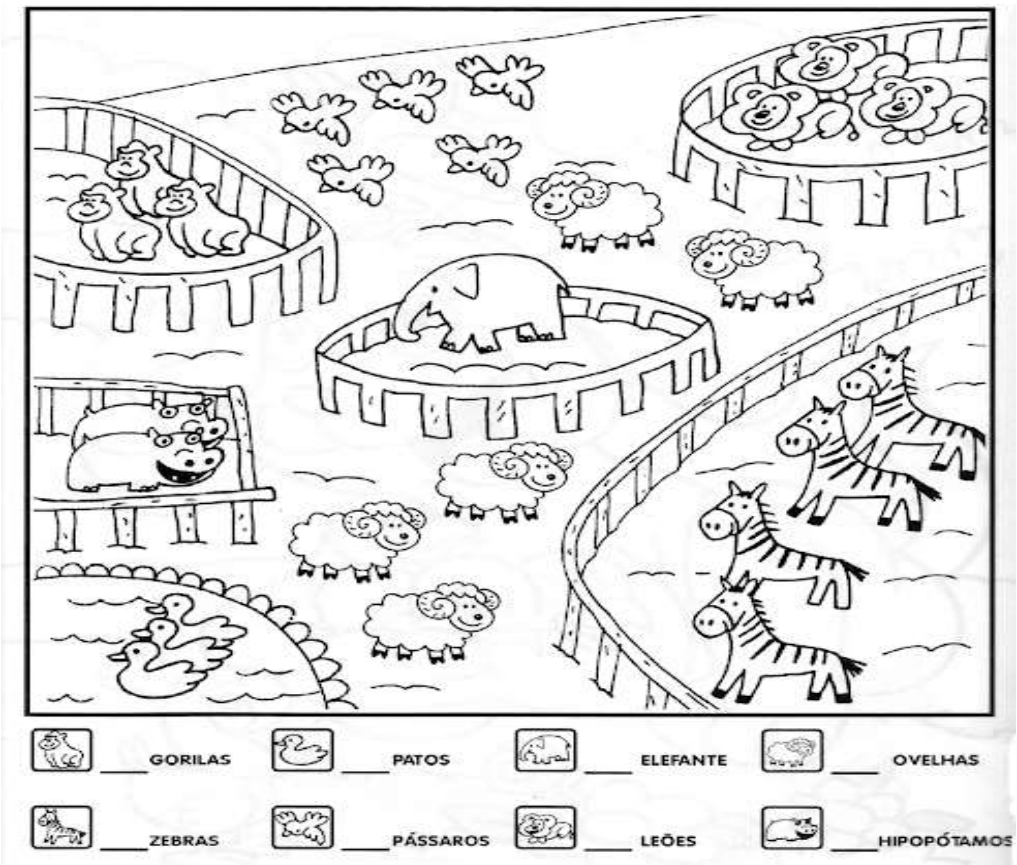

Escreva quantos animais tem em cada grupo.

http://brunojornalpontocom.blogspot.com/2016/10/matematica-para-1-ano.html

QUESTÃO 15

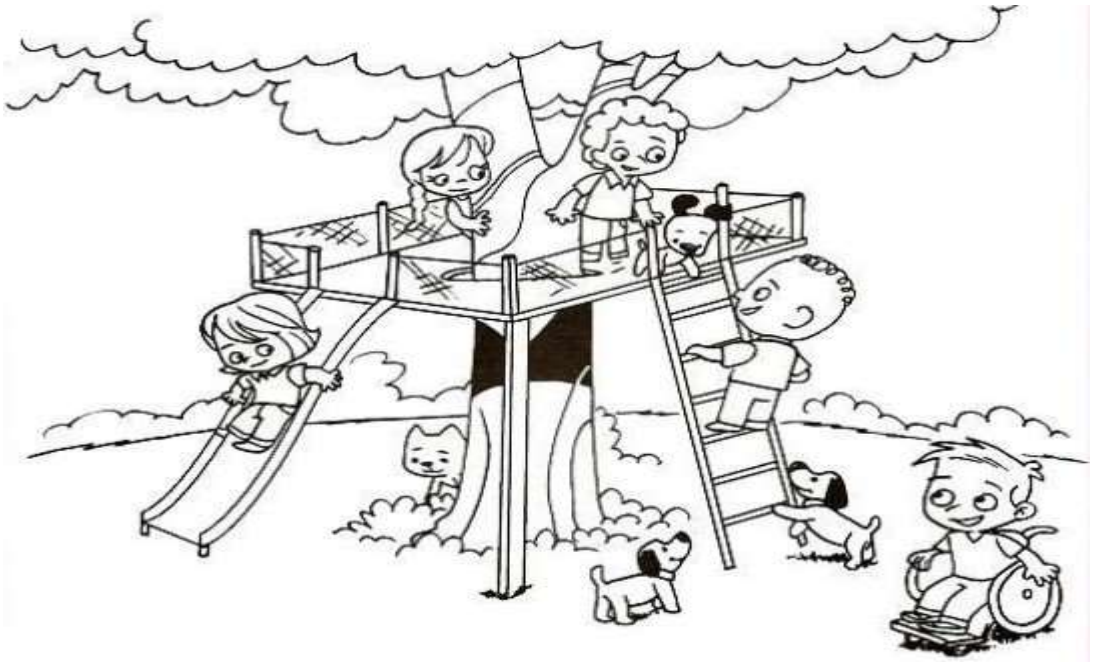

.Encontre as quantidades que se pede.

A. QUANTAS ÁRVORES? ____
B. QUANTOS GATOS?____
C. QUANTAS CRIANÇAS? ___
D. QUANTOS MENINOS? ____
E. QUANTAS MENINAS? ____
F. QUANTOS CACHORROS? ___

https://pt.slideshare.net/michellesousa10/letramento-divertido-volume-3

QUESTÃO 16

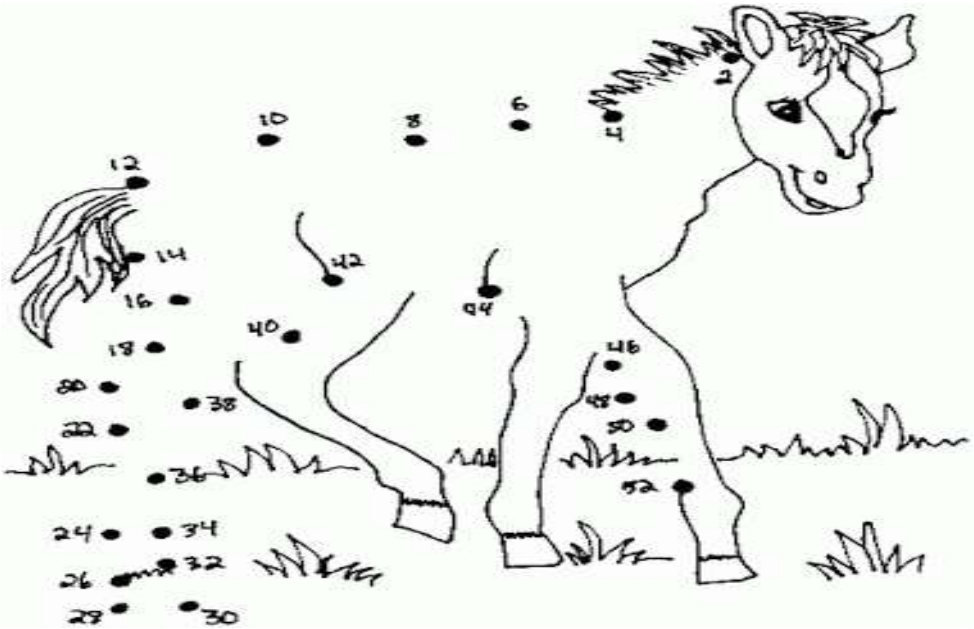

.Ligue os pontos na ordem crescente.

http://ensinoja.com/atividades-para-ligar-os-pontos/

QUESTÃO 17

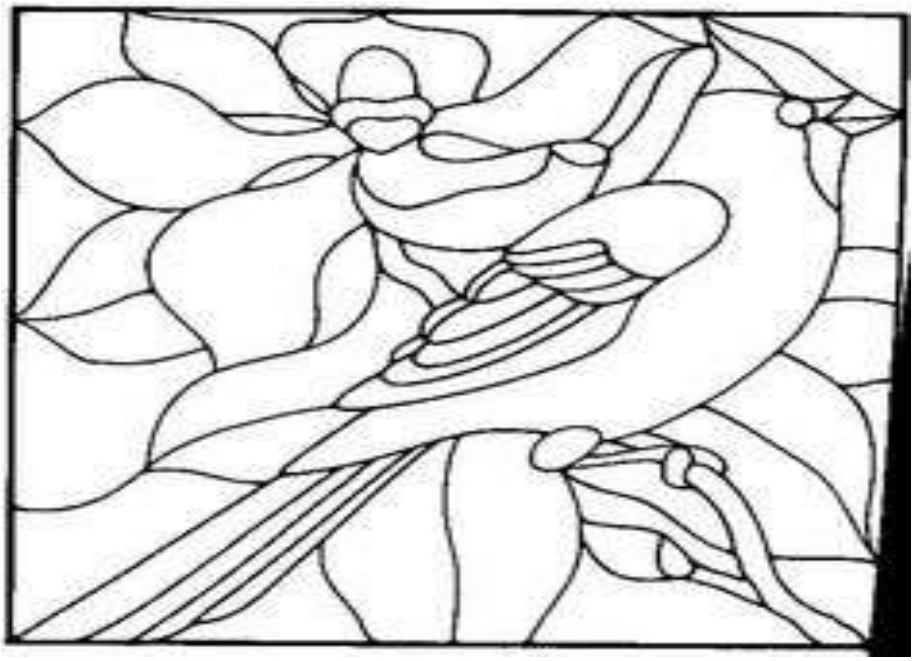

.Pinte o lindo mosaico.

https://www.google.com/search?q=mosaico+para+colorir

QUESTÃO 18

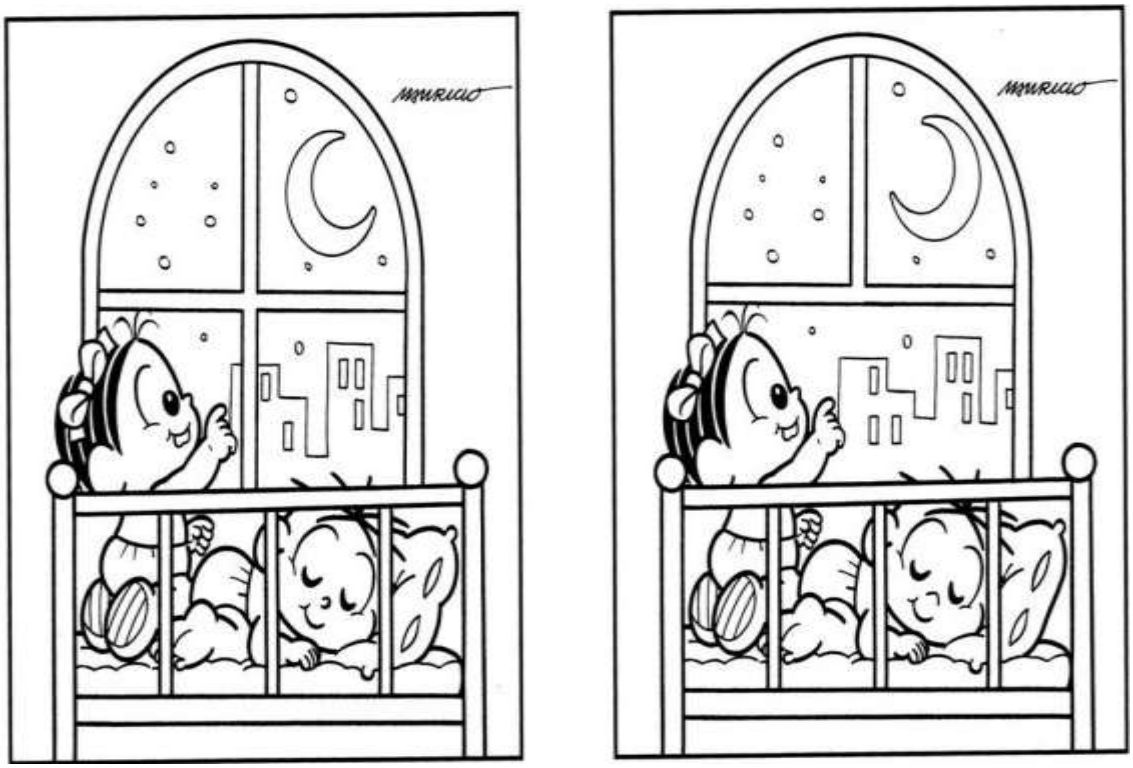

.Descubra os 7 erros.

https://www.tudodesenhos.com/jogo-dos-7-erros